PREFEITURA MUNICIPAL DE PIRAQUARA

ESTADO DO PARANÁ

EDITAL DE CONCURSO PÚBLICO N.º 057/2014

TERAPEUTA OCUPACIONAL

INSTRUÇÕES

[Estas instruções passam a fazer parte do Edital n.º 057/2014 da Prefeitura Municipal de Piraquara.]

01. Deixe sobre a carteira escolar apenas o material estritamente necessário para a realização da prova (caneta, lápis, borracha e apontador) e a Cédula de Identidade.
02. No decorrer da prova, você assinará a **lista de presença**.
03. Você receberá do Fiscal os seguintes materiais:
a) **este caderno de prova**; e
b) **a folha de respostas**.

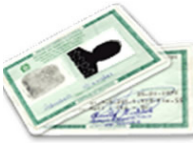

Identidade com foto sobre a carteira escolar

CADERNO DE PROVA

04. Este caderno de prova deve conter **40 (quarenta) questões**, numeradas de 01 a 40. Confira-o **antes** de iniciar a prova. Caso encontre algum defeito, levante o braço e aguarde a chegada do Fiscal. Após a prova ser iniciada, não será aceita qualquer reclamação sobre falhas na impressão e/ou montagem.
05. Em cada questão, somente **UMA alternativa será aceita como resposta**.
06. A interpretação das questões é parte integrante da prova. **Evite perguntas**.
07. A prova é **individual**. É vedada a comunicação entre os candidatos durante a prova.

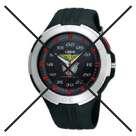

Não use

FOLHA DE RESPOSTAS

08. **Confira se o seu nome, número de inscrição e número de sua identidade** estão corretos na folha de respostas. Caso contrário, notifique imediatamente o Fiscal.
09. Não amasse, nem dobre a folha de respostas. **Preencha-a com caneta esferográfica azul ou preta, escrita grossa**. Não faça uso de borracha ou corretivo.
10. A marcação na folha de respostas é de inteira **responsabilidade do candidato**.
11. Procure **responder a todas as questões**. As questões não respondidas, com mais de uma resposta ou preenchidas em desacordo com as instruções da folha de respostas serão consideradas nulas.
12. Ao terminar a prova, **devolva ao Fiscal a folha de respostas**. Após a entrega, **retire-se do local de prova**.

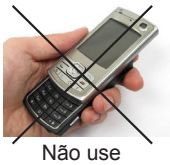

Não use

13. **Duração da prova:** 03h (três horas), já incluído o tempo destinado à identificação do candidato e ao preenchimento da folha de respostas.
14. **Guarde o seu relógio** antes do início da prova. O tempo de realização da prova será controlado pelo Fiscal de sala.
15. **Desligue o seu telefone celular** antes do início da prova e guarde-o.
16. Você somente poderá **retirar-se da sala de provas** após decorrida 1 (uma) hora de seu início.
17. Você poderá levar o seu caderno de prova **somente após duas horas do início da prova**.
18. Os **03 (três) últimos candidatos** de cada sala deverão entregar a folha de respostas ao mesmo tempo, assinar o **Termo de Encerramento de Prova** e retirar-se, todos juntos, da sala.
19. A **desobediência** a qualquer uma das determinações destas instruções ou das constantes da folha de respostas **poderá implicar a anulação da sua prova**.

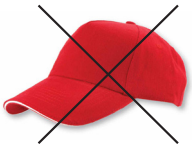

Não use

Elaboração: CEC – Núcleo de Concursos
É permitida a reprodução desse material, apenas para fins didáticos, desde que citada a fonte.

APLICAÇÃO: 19/10/2014

LÍNGUA PORTUGUESA

O texto a seguir servirá de base para você responder às questões de 1 a 3.

O MAPA DO CÉREBRO

Drauzio Varella

O cérebro humano é a estrutura mais complexa do Universo. Decifrar os mecanismos por meio dos quais ele consegue criar movimentos, percepções, pensamentos, memórias e a consciência é o maior desafio científico de todos os tempos.

Está prestes a ser criado o BAM – *Brain Activity Map* (Mapa da Atividade Cerebral) –, um megaprojeto organizado para desenvolver novas gerações de técnicas que permitam mapear a atividade de neurônio por neurônio, com precisão de milissegundos.

Parece pretensão paranoide, mas não é. A neurociência tem feito enormes avanços na tecnologia que tornou possível estudar as funções de neurônios isolados.

Imagens do cérebro em ação podem ser obtidas através da ressonância magnética funcional, método que consiste em injetar na veia glicose marcada com isótopos radioativos, e analisar através da ressonância sua distribuição pelas diferentes áreas cerebrais, enquanto a pessoa realiza funções como andar, rir, olhar para figuras que despertam compaixão, raiva, atração sexual, solidariedade.

Apesar desses avanços, os mecanismos responsáveis pela percepção, cognição e ação permanecem misteriosos porque resultam de interações em tempo real de grande número de neurônios, conectados em redes que formam circuitos de altíssima complexidade.

O projeto BAM propõe construir pontes que permitam descrever e manipular as atividades desses circuitos e redes de neurônios e até de cérebros inteiros, com a precisão em microescala de neurônio por neurônio.

O programa tem três objetivos:

1) Construir ferramentas capazes de, a um só tempo, obter imagens da maioria ou de todos os neurônios que fazem parte de cada circuito envolvido nas funções cerebrais;
2) Desenvolver métodos para interferir com o funcionamento de cada neurônio, desses circuitos;
3) Entender as funções essenciais de circuito por circuito.

Para atingir tais objetivos, é necessário criar programas de informática capazes de armazenar, manipular e compartilhar dados de imagens e propriedades fisiológicas, em larga escala, que serão compartilhados com todos os investigadores participantes. Será obrigatoriamente um esforço de colaboração internacional entre neurocientistas, físicos, engenheiros e teóricos que trabalham na academia ou na indústria.

Dentro de cinco anos, vai ser possível monitorar ou controlar dezenas de milhares de neurônios. Ao redor dos dez anos, esse número terá sido multiplicado por dez.

Aos 15 anos, já poderemos observar a ação simultânea de um milhão de neurônios. Nessa fase, estaremos aptos a avaliar a função do cérebro inteiro do minúsculo peixe-zebra – usado como modelo em laboratório – ou de determinadas áreas do córtex cerebral de camundongos e de primatas.

Quando essa metodologia estiver disponível, poderá ser utilizada para diagnosticar e tratar distúrbios neuropsiquiátricos, ajudar na recuperação de funções perdidas depois de derrames cerebrais e criar teorias a respeito da cognição e do comportamento humano, baseadas em evidências.

Transtornos cerebrais devastadores como demências, esquizofrenia, depressão, autismo, epilepsia têm suas origens na desorganização das interações entre circuitos de neurônios, no interior do cérebro. Da mesma forma, as perdas de movimentos voluntários provocadas por derrames, paralisia cerebral, esclerose múltipla ou traumatismos medulares que desconectam os centros cerebrais do restante do corpo, poderão ser tratadas e corrigidas por meio dessas novas tecnologias.

As atividades econômicas envolvidas no BAM serão comparáveis às do Projeto Genoma, que exigiu investimentos da ordem de U$ 3,8 bilhões, mas gerou U$ 800 bilhões de impacto econômico. O financiamento deverá vir de fontes governamentais e da iniciativa privada.

Lamento não estarmos vivos – você e eu, leitor – para assistirmos à descrição das bases neurais da consciência, o desafio maior.

A consciência seria uma característica especial e exclusiva de nossa espécie ou apenas um subproduto natural de cérebros mais complexos, que emergiria como simples consequência da integração da experiência individual com as informações sensoriais?

Haverá resposta para indagações como essas?

VARELLA, Dráuzio. O mapa do cérebro.
Folha de S. Paulo, 3 maio 2014.

01 **Levando-se em conta as informações contidas no texto, analise as afirmações a seguir.**

I. O autor termina o seu texto se perguntando se a consciência seria algo inerente à nossa espécie ou se seria o resultado da interação entre as nossas informações sensoriais e nossas experiências individuais.

II. A frase do antepenúltimo parágrafo ("Lamento não estarmos vivos – você e eu, leitor – para assistirmos à descrição das bases neurais da consciência, o desafio maior.") expressa a total descrença do autor em relação ao projeto.

III. A total ausência de vocativos indica que o autor, além de objetivo, não faz qualquer concessão no sentido de se dirigir ao leitor, o que mostra que se trata de um texto que se enquadra numa modalidade científica.

Está(ão) correta(s):

A) somente I.
B) somente II.
C) somente III.
D) somente I e II.
E) somente II e III.

02 **Levando-se em conta exclusivamente as informações do texto, assinale a afirmativa correta.**

A) O principal objetivo do BAM é o de injetar na veia glicose marcada com isótopos radioativos para analisar os neurônios.
B) O BAM pretende analisar, através da ressonância, os neurônios das pessoas no momento em que estão realizando funções como andar, rir, olhar para pessoas que despertam compaixão.
C) O autor do texto critica o projeto BAM por considerá-lo muito pretensioso.
D) Apesar de já existirem ferramentas capazes de, simultaneamente, obter imagens de todos os neurônios do cérebro, o BAM pretende desenvolver também métodos para interferir no funcionamento de cada neurônio.
E) Para a consecução do BAM, será necessária a colaboração de vários estudiosos e profissionais em escala internacional.

03 **Observe a frase a seguir, retirada do texto-base.**

As atividades econômicas envolvidas no BAM serão comparáveis **às** *do Projeto Genoma, que exigiu investimentos da ordem de U$ 3,8 bilhões, mas gerou U$ 800 bilhões de impacto econômico.*

Em qual das alternativas a seguir temos um uso de crase que tem a mesma justificativa que teria a da ocorrência de crase utilizada em "às" na frase acima?

A) Ele assistiu **à** peça do seu melhor amigo.
B) Ele se refere **à** que saiu, mas todos ainda ficaram em dúvida.
C) A aula começou exatamente **às** dez horas da manhã.
D) Ninguém foi **à** festa depois dos últimos acontecimentos.
E) Logo **à** entrada da fazenda, ele encontrou o carro perdido.

04 **No quarto parágrafo, temos uma vírgula antes do "E", perfeitamente justificável em função do conjunto da frase e dos elementos que a compõem. Em qual das frases a seguir, pelo mesmo motivo, temos que adicionar uma vírgula antes do "E" para que a frase fique correta?**

A) A consciência ecológica, pressuposto tão importante, deve ser mais trabalhada com os alunos para que compreendam **e** saibam explicar com mais profundidade a razão da preservação da Terra.
B) É importante ressaltar que, apesar de tudo, a conferência foi organizada sem o patrocínio da rede privada **e** sem que os participantes precisassem arcar com qualquer custo adicional.
C) Muitas pesquisas são necessárias nas práticas médicas nas cidades **e** estados antes da realização dessas conferências.
D) Temos de garantir que os médicos exerçam as suas funções de forma honesta, condição mínima para um bom tratamento **e** que estejam sempre acessíveis aos doentes.
E) Os vencedores foram convidados a participar da conferência como convidados da comissão organizadora **e** solicitados a apresentar seus trabalhos na conferência, motivo pelo qual todos ficaram contentes.

05 **Leia o trecho a seguir:**

*Da mesma forma, as **perdas** de movimentos voluntários provocadas por derrames, paralisia cerebral, esclerose múltipla ou traumatismos medulares que desconectam os centros cerebrais do restante do corpo, **poderão** ser tratadas e corrigidas por meio dessas novas tecnologias.*

Quando lemos alguns textos, é comum encontrarmos construções em que há uma distância muito grande entre o sujeito da frase e o verbo que corresponde a ele. Na frase citada, por exemplo, o verbo "poder" vai para o plural ("poderão") porque está concordando com o núcleo "perdas", que aparece muitas palavras antes. Em função dessa distância ou da inversão da posição sujeito/verbo, é comum as pessoas errarem a concordância em algumas frases. Assinale a alternativa em que ocorreu um ERRO de concordância.

A) Internacionalmente e também no Brasil vêm sendo discutidas as inconsistências da tentativa de utilizar uma diretriz de revisão ética única para todas as pesquisas em saúde.
B) Embora tenha ocorrido apenas na esfera privada, esses problemas ainda permanecem sem solução, tanto aqui quanto na Europa.
C) Trata-se, apesar de tudo, de questões essenciais para a saúde e o bom desempenho funcional dos indivíduos que trabalham nessa empresa.
D) Já houve, tanto na esfera pública quanto na esfera privada, diversas manifestações de descontentamento com o salário que se paga aos funcionários.
E) Intervêm, em situações muito semelhantes a essa, tantos fatores aleatórios que não há como prevê-los com muita antecedência.

06 **Analise as frases a seguir.**

A. Não podemos afirmar por que o cliente está bravo.
B. Não podemos afirmar porque o cliente está bravo.
C. O cliente está bravo e não sabemos afirmar por quê.

Avalie os comentários sobre essas frases, assinalando (V) para verdadeiro e (F) para falso.

( ) Na frase A, não sabemos qual é a razão de o cliente estar bravo.
( ) Na frase B, o motivo pelo qual não podemos afirmar algo é o fato de o cliente estar bravo.
( ) A frase C tem o mesmo sentido que o da frase A.
( ) A frase C está gramaticalmente incompleta.

Assinale a sequência correta, de cima para baixo.

A) V – F – V – F
B) V – F – F – F
C) V – V – V – F
D) F – V – F – V
E) V – F – F – V

07 **Leia com atenção o trecho a seguir.**

A ambiguidade é um problema de construção na produção da mensagem. Ela se dá a partir de vários fatores.

Como você deve ter observado, o pronome "ela" pode ter vários referentes (pode ser "ambiguidade", "construção", produção" ou "mensagem"), por isso, essa construção é considerada ambígua. Agora, analise as frases a seguir.

I. Atlético quebra invencibilidade do São Paulo em casa.
II. O deputado falou para os seus colegas que suas observações, quanto ao relatório apresentado, não deveriam ser revistas.
III. Policial atira em assaltante com arma de brinquedo em São Paulo.

Assinale a alternativa que contém um comentário INCORRETO sobre essas frases.

A) A frase I é ambígua e uma das possibilidades de reconstruí-la sem ambiguidade seria a seguinte: "Em casa, Atlético quebra invencibilidade do São Paulo".
B) A frase II é ambígua e uma das possibilidades de reconstruí-la sem ambiguidade seria a seguinte: "O deputado falou para os seus colegas que as observações dele, quanto ao relatório apresentado, não deveriam ser revistas".
C) A frase II é ambígua e uma das possibilidades de reconstruí-la sem ambiguidade seria a seguinte: "O deputado falou para os seus colegas que as observações deles, quanto ao relatório apresentado, não deveriam ser revistas.
D) A frase III é ambígua e uma das possibilidades de reconstruí-la sem ambiguidade seria a seguinte: "Policial atira em assaltante que estava com arma de brinquedo".
E) A frase III é ambígua e uma das possibilidades de reconstruí-la sem ambiguidade seria a seguinte: "Policial atira em assaltante portando uma arma de brinquedo".

08 **Observe a sequência de frases a seguir.**

I. A moça saiu ontem à tarde. Assisti ao filme da moça.
II. A moça a cujo filme assisti saiu ontem à tarde.

Como você observou, houve adequação no uso do pronome relativo e obediência à regência verbal da norma padrão escrita. Assinale a alternativa em que houve erro em II na junção das frases contidas em I.

A) I. A moça saiu ontem à tarde. Reconheci a moça durante a festa.
II. A moça que reconheci durante a festa saiu ontem à tarde.

B) I. A moça saiu ontem à tarde. Simpatizei com as ideias da moça.
II. A moça com cujas ideias simpatizei saiu ontem à tarde.

C) I. A moça saiu ontem à tarde. Todos dispuseram das brilhantes ideias da moça.
II. A moça de cujas brilhantes ideias todos simpatizaram saiu ontem à tarde.

D) I. A moça saiu ontem à tarde. Concordo plenamente com as ideias da moça.
II. A moça cujas ideias concordo plenamente saiu ontem à tarde.

E) I. A moça saiu ontem à tarde. Todos adoram a moça.
II. A moça que todos adoram saiu ontem à tarde.

09 **Leia as palavras a seguir.**

I. fábrica
II. revólver
III. decretará

Assinale a alternativa que indica a(s) palavra(s) cuja retirada do acento implica mudança de classe gramatical.

A) somente em I.
B) somente em II.
C) somente em III.
D) somente em I e II.
E) em I, II e III.

10

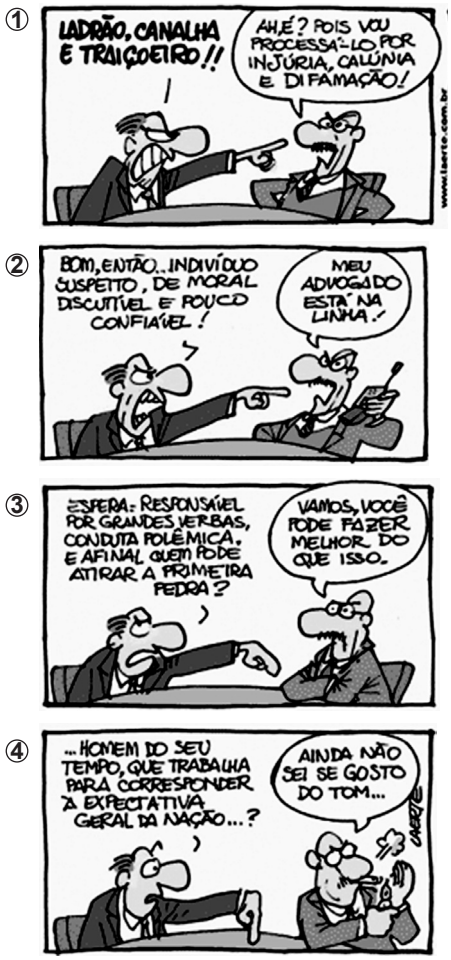

Leia os quadrinhos a seguir.

Laerte. In: <http://literarizando.wordpress.com/2011/04/11/figuras-de-linguagem-ironia-e-eufemismo/>

Assinale a alternativa que contém uma afirmação INCORRETA sobre os quadrinhos de Laerte.

A) À medida que o personagem de óculos ameaça, o outro personagem (à esquerda de cada quadrinho) vai amenizando as acusações que faz contra ele.
B) No terceiro quadrinho, o autor emprega a forma verbal “espera”. Mantendo a uniformidade de tratamento, caso quisesse substituir esse verbo pelo verbo “escutar”, empregaria a forma “escute”.
C) O último quadrinho mostra a ironia do autor ao colocar o personagem da esquerda invertendo completamente aquilo que tinha a dizer sobre o outro.
D) No terceiro e quarto quadrinhos, o autor transforma os pontos de exclamações em pontos de interrogações, transformando suas afirmações em indagações.
E) No primeiro quadrinho, há uma acusação aberta contra o outro, mas, à medida que os quadrinhos evoluem, vai havendo uma suavização dessas mesmas acusações.

RACIOCÍNIO LÓGICO-MATEMÁTICO

11 **Carlos é fisioterapeuta e trabalha em um Estúdio de Pilates. Ele atende até três pacientes por sessão e cada sessão dura 45 minutos. Carlos recebe R$ 25,00 por sessão de Pilates de cada cliente atendido, independente do número de clientes na sessão. Certa manhã, Carlos observou que sua agenda estava praticamente lotada, pois tinha sessões programadas a partir das 8h 00min até as 12h 30min, sem intervalos, e que apenas na última sessão havia um único paciente para atender, sendo que nas demais sessões havia três pacientes. Assinale a alternativa que apresenta o valor total recebido, por Carlos, naquela manhã.**

A) R$ 1.000,00
B) R$ 675,00
C) R$ 450,00
D) R$ 400,00
E) R$ 150,00

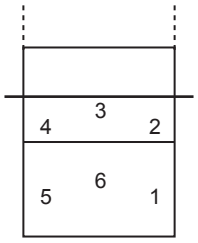

Observe a situação descrita abaixo e responda às questões 12 e 13 a seguir.

Filipe é o técnico de uma equipe de vôlei e escalou a equipe titular com os seguintes atletas: Joaquim, o Levantador; Jairo, o Oposto; Marcelo, Ricardo e Roberto, os Ponteiros; e Igor, o Meio de Rede. Para iniciar o jogo, Filipe precisa dispor os seis atletas em cada uma das seis possíveis posições, conforme figura ao lado. Porém, Joaquim e Jairo devem ficar em posições opostas (1 e 4, 3 e 6 ou 2 e 5).

12 **Assinale a alternativa que apresenta o número máximo de disposições iniciais diferentes que Filipe pode fazer com estes seis titulares, atendendo à restrição de oposição entre Joaquim e Jairo.**

A) 200
B) 144
C) 125
D) 75
E) 36

13 **Se Filipe desejar ainda que Igor, o Meio de Rede, inicie a partida na posição 3, assinale a alternativa que apresenta o número máximo de disposições iniciais diferentes que Filipe pode fazer com os outros cinco titulares, atendendo, ainda, à restrição de oposição entre Joaquim e Jairo.**

A) 120
B) 48
C) 24
D) 20
E) 5

14 *Rogério é o Engenheiro Civil responsável por duas obras de mobilidade na cidade de Piraquara: a construção de um viaduto e a ampliação do terminal rodoviário. Ele montou duas equipes de servidores, uma para cada obra. Como a obra do viaduto é prioritária para a Prefeitura, a equipe do viaduto possui 7 servidores a mais que a outra equipe. Ao todo, foram selecionados 33 servidores para as duas obras. Assim, pode-se afirmar que _____ servidores estão trabalhando na construção do viaduto e _____ servidores estão trabalhando na ampliação do terminal rodoviário.*

Assinale a alternativa que apresenta os valores corretos para preencher os espaços vazios no parágrafo acima, ou seja, o número de servidores trabalhando nas equipes de construção do viaduto e de ampliação do terminal rodoviário, respectivamente.

A) 20; 13.
B) 10; 17.
C) 13; 20.
D) 22; 15.
E) 33; 26.

15 **Uma das atribuições de um fonoaudiólogo é realizar exames de audiometria nos servidores da Prefeitura Municipal. Como possui outras atribuições, o fonoaudiólogo dedica três dias por semana para realizar os exames, e realiza, em média, 18 exames por semana. Considerando que a Prefeitura Municipal possui 258 servidores, assinale a alternativa que apresenta o tempo total para concluir todos os exames.**

A) 43 dias
B) 40 dias
C) 34 dias
D) 28 dias
E) 19 dias

16 **José Luís é Técnico em Construções da Prefeitura de Piraquara. Sua função inclui vistoria de obras. Atualmente ele está vistoriando três obras: uma reforma nos banheiros da Câmara Municipal de Piraquara (Obra 1), uma ampliação e modernização de todas as salas de reuniões da Prefeitura Municipal de Piraquara (Obra 2) e a restauração da fachada da Escola Municipal João Martins (Obra 3). Além da vistoria, ele precisa fazer a compra de material para cada obra. A tabela abaixo apresenta o custo de alguns materiais de construção orçados por José Luís.**

Produtos	Embalagem	Preço
Cimento	Saco – 50 kg	R$ 25,80
Azulejo	Caixa – 1 m²	R$ 7,30
Massa Corrida	Tambor – 18 L	R$ 69,90
Argamassa	Saco – 20 kg	R$ 9,70
Tinta Branca	Tambor – 18 L	R$ 143,20

A Obra 1 solicitou 20 m² de azulejo, 40 kg de argamassa e 36 L de tinta branca. A Obra 2 solicitou 300 kg de cimento, 54 L de massa corrida e 18 L de tinta branca. A Obra 3 solicitou 120 kg de argamassa, 40 m² de azulejo e 72 L de massa corrida. Com base nestas informações, assinale qual das alternativas abaixo está INCORRETA.

A) Com o preço de uma embalagem de Tinta Branca pode-se comprar 5 embalagens de cimento.
B) A diferença entre o maior e o menor custo de materiais entre as obras é de R$ 178,00.
C) O custo dos materiais solicitados na Obra 2, ampliação e modernização de todas as salas de reuniões da Prefeitura Municipal, é de R$ 507,70.
D) O custo dos materiais solicitados na Obra 1, reforma nos banheiros da Câmara Municipal, foi o menor dos três, totalizando R$ 451,80.
E) Se José Luís comprar apenas o cimento e a massa corrida solicitados pela Obra 2, gastará R$ 365,40.

Observe as informações descritas abaixo e responda às questões 17 e 18 a seguir.

A Lei Municipal 911, de 24 de setembro de 2007, em seu Anexo 03, prevê a quantidade mínima de vagas de estacionamento para diversos tipos de edificações. O quadro abaixo apresenta algumas destas quantidades:

Tipo de Edificação	Número de Vagas
Prestação de Serviços	1 vaga a cada 50 m²
Comércio Varejista	1 vaga a cada 40 m²
Uso Religioso	1 vaga a cada 30 m²

Um Arquiteto da Prefeitura foi designado para avaliar os projetos apresentados para receber alvará de construção e verificar se estão adequados a esta legislação.

17 **Um dos projetos apresentados à Prefeitura para avaliação do Arquiteto é de um Supermercado que, segundo o projeto, será construído na forma de um galpão retangular com largura total de 28 m e comprimento total de 42 m. Assinale, então, a alternativa que apresenta a quantidade mínima de vagas de estacionamento que o Supermercado deverá disponibilizar para estar adequado à Lei Municipal 911/2007.**

A) 40 vagas
B) 35 vagas
C) 30 vagas
D) 25 vagas
E) 20 vagas

18 **Com base na Lei Municipal 911/2007 citada, analise os projetos abaixo quanto a sua adequação a esta legislação.**

I. O projeto de um salão de beleza apresenta área total edificada de 627 m², e prevê 12 vagas de estacionamento.
II. O projeto de uma igreja evangélica prevê 45 vagas de estacionamento e sua área total da edificação não ultrapassa 1350 m².
III. O projeto de uma loja de departamentos apresenta área total edificada de 1964,5 m² e prevê 45 vagas de estacionamento, logo serão necessárias ao menos 3 novas vagas.

Julgue os projetos acima e assinale a alternativa correta abaixo.

A) Todos os projetos estão adequados à Lei Municipal 911/2007.
B) Nenhum dos projetos está adequado à Lei Municipal 911/2007.
C) Apenas o projeto I está adequado à Lei Municipal 911/2007.
D) Apenas o projeto II está adequado à Lei Municipal 911/2007.
E) Apenas o projeto III está adequado à Lei Municipal 911/2007.

19 **Eunice é Técnica em Higiene Dental em uma Unidade de Saúde de Piraquara. Certo dia, após a triagem, ficou definido que Eunice deveria atender 8 pacientes com as seguintes características: 2 pacientes encaminhados para remoção de placa e tártaro através de raspagem; 2 pacientes encaminhados para demonstração de técnicas de escovação visando prevenir a cárie dental; 3 pacientes encaminhados para polimento de restauração; 1 paciente encaminhado para remoção de sutura. Como nenhum caso apresentava urgência, Eunice sorteou dentre os oito casos qual seria o primeiro a ser atendido. Assinale a alternativa que apresenta a probabilidade de Eunice ter sorteado um paciente que necessita de polimento de restauração.**

A) 0,08
B) 0,25
C) 0,333
D) 0,35
E) 0,375

20 **César é Técnico em Enfermagem e recebeu as prescrições de um médico para administrar o medicamento ANTIDOREX em quatro pacientes diferentes (A, B, C e D). Este medicamento vem no estado líquido em um frasco de 50 mL, com a seguinte informação "ANTIDOREX 2,5 mg/mL" e para sua administração é diluído em soro e aplicado intravenoso. Abaixo está a prescrição, feita pelo médico responsável, para cada paciente.**

Paciente	Idade / Doença	Prescrição
A	12 anos/Dor de cabeça	20 mg de ANTIDOREX
B	18 anos/Dor de dente	15 mg de ANTIDOREX
C	29 anos/Dor no joelho esquerdo	65 mg de ANTIDOREX
D	42 anos/Dor nas costas	100 mg de ANTIDOREX

Com base nessas informações, julgue os itens abaixo marcando Verdadeiro (V) ou Falso (F).

( ) César deverá administrar 9 mL de ANTIDOREX para o paciente A.
( ) César deverá administrar 6 mL de ANTIDOREX para o paciente B.
( ) César deverá administrar exatamente metade de um frasco de ANTIDOREX para o paciente C.
( ) César deverá administrar para o paciente D o quíntuplo da dose administrada ao paciente A, ou seja, 40 mL de ANTIDOREX.
( ) Para administrar a medicação aos quatro pacientes, César necessita de 3 frascos de ANTIDOREX, ao menos, já que juntos os pacientes receberão mais que 100 mL do medicamento.

Assinale a alternativa que apresenta, de cima para baixo, a sequência correta:

A) V – F – F – V – F
B) F – V – F – V – F
C) F – F – V – V – F
D) V – V – V – F – V
E) F – V – V – V – V

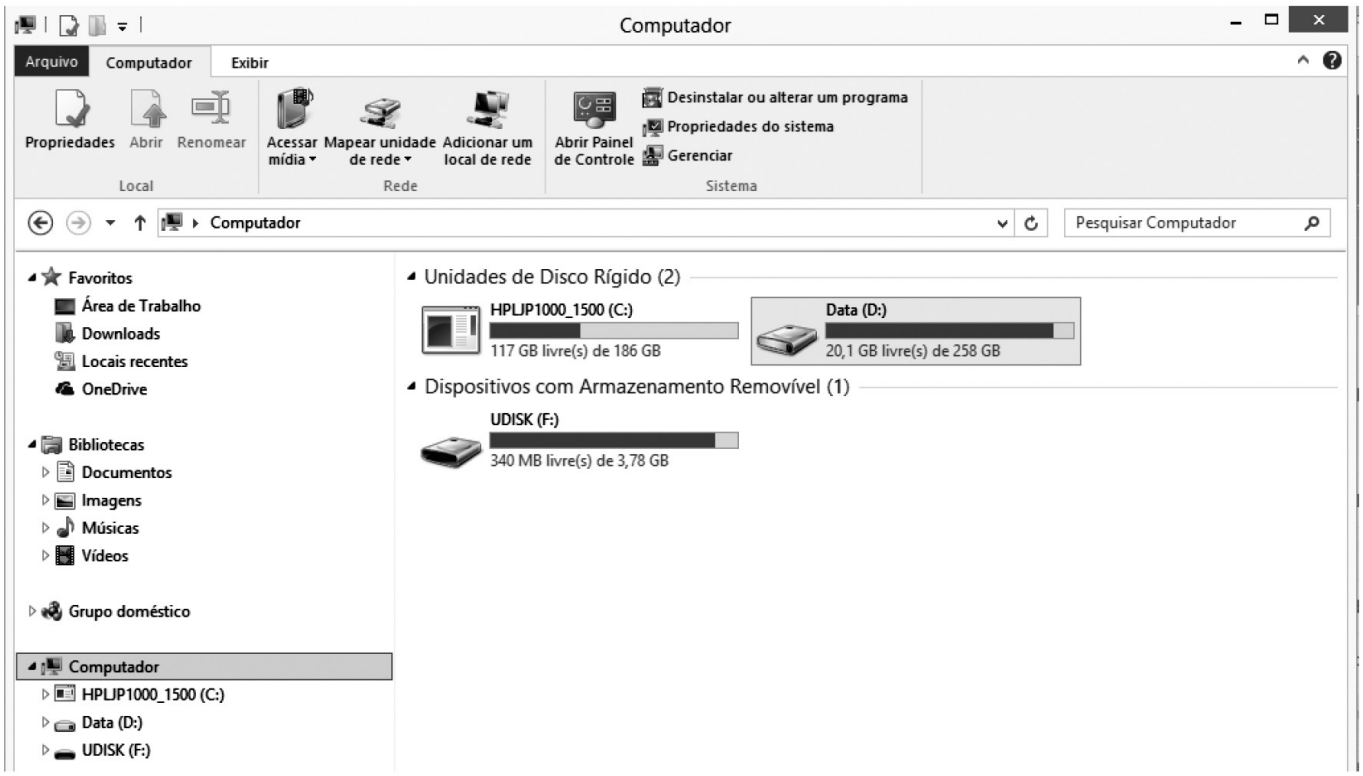

21 **A figura acima mostra uma janela do Windows Explorer do Sistema Operacional Windows 8. Analisando a figura, pode-se afirmar corretamente que:**

A) o computador possui 3 ou mais unidades de HD instalados.
B) há um dispositivo de armazenamento removível conectado ao computador.
C) há um *pen drive* conectado ao computador por meio de uma porta AGP.
D) não há *pen drive* algum conectado ao computador.
E) não é possível abrir o Painel de Controle através dessa janela.

	A	B	C	D
1				
2	Funcionário	Sexo	Idade	
3	Ana Paula	F	24	
4	João Alfredo	M	36	
5	Luiz Guimarães	M	28	
6	Paula Fonseca	F	48	
7			34	

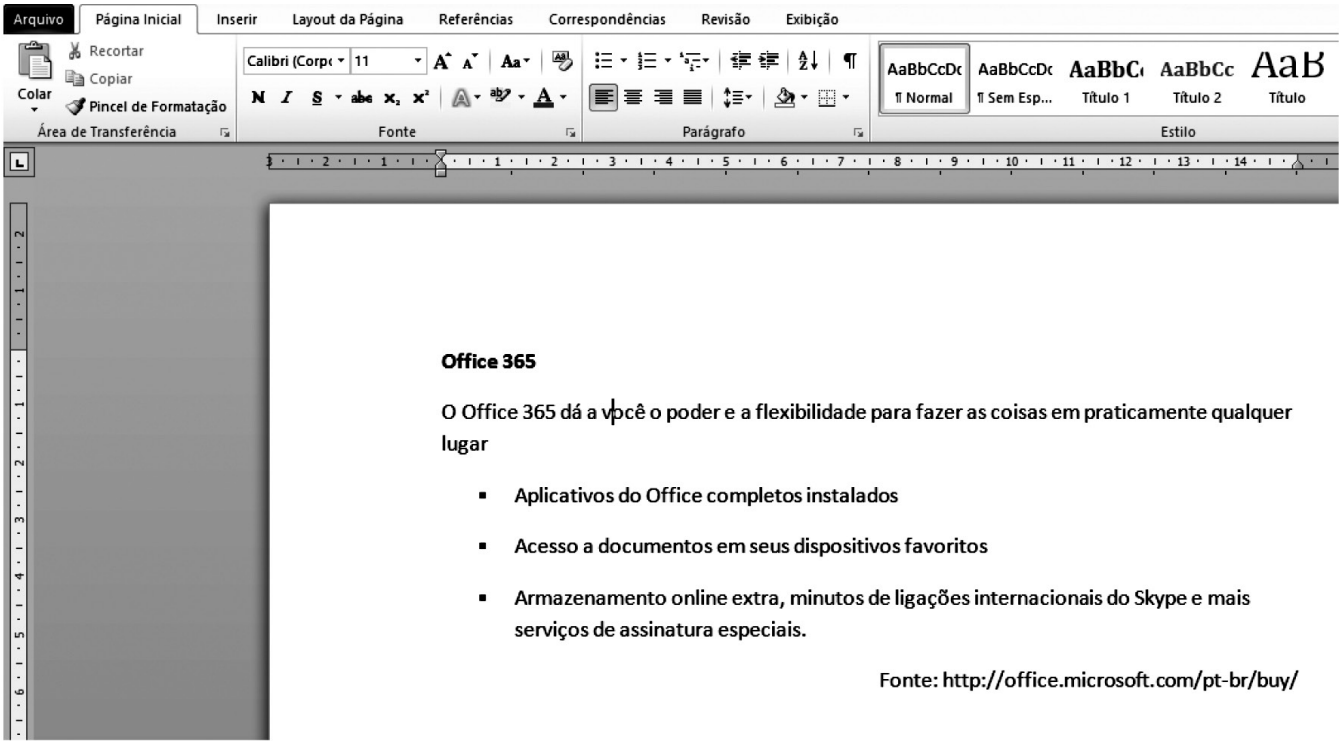

22 **Acerca do Microsoft Word 2010 e do texto digitado conforme mostra a figura acima, assinale a alternativa correta:**

A) A fonte utilizada no texto é Calibri (Corpo) tamanho 11.

B) Para colocar o efeito sublinhado no título do texto e centralizá-lo, basta selecionar o título, pressionando as teclas CTRL + T e, em seguida, clicando nos botões abc e ≡.

C) Ao pressionar as teclas CTRL + A e, em seguida, clicar no botão A, será aplicado o efeito realce em todo o texto.

D) A opção para Salvar o documento está na Guia Layout da Página, grupo Edições.

E) Não é possível imprimir o documento sem antes salvá-lo em um dispositivo de armazenamento como o HD ou *pen drive*.

23 **Acerca da Internet e da Intranet, analise as afirmações a seguir:**

I. A Internet é uma rede privada e a Intranet é uma rede pública na qual não é permitido o uso de servidores, pois cada máquina conectada na rede é denominada cliente.

II. É o provedor que fornece o login e a senha para acesso à Internet.

III. Na Internet, cada página www possui um endereço único, que é chamado URL.

Assinale a alternativa correta:

A) Todas as afirmativas estão corretas.

B) Todas as afirmativas estão incorretas.

C) Somente as afirmativas II e III estão corretas.

D) Somente as afirmativas I e II estão corretas.

E) Somente a afirmativa I está correta.

24

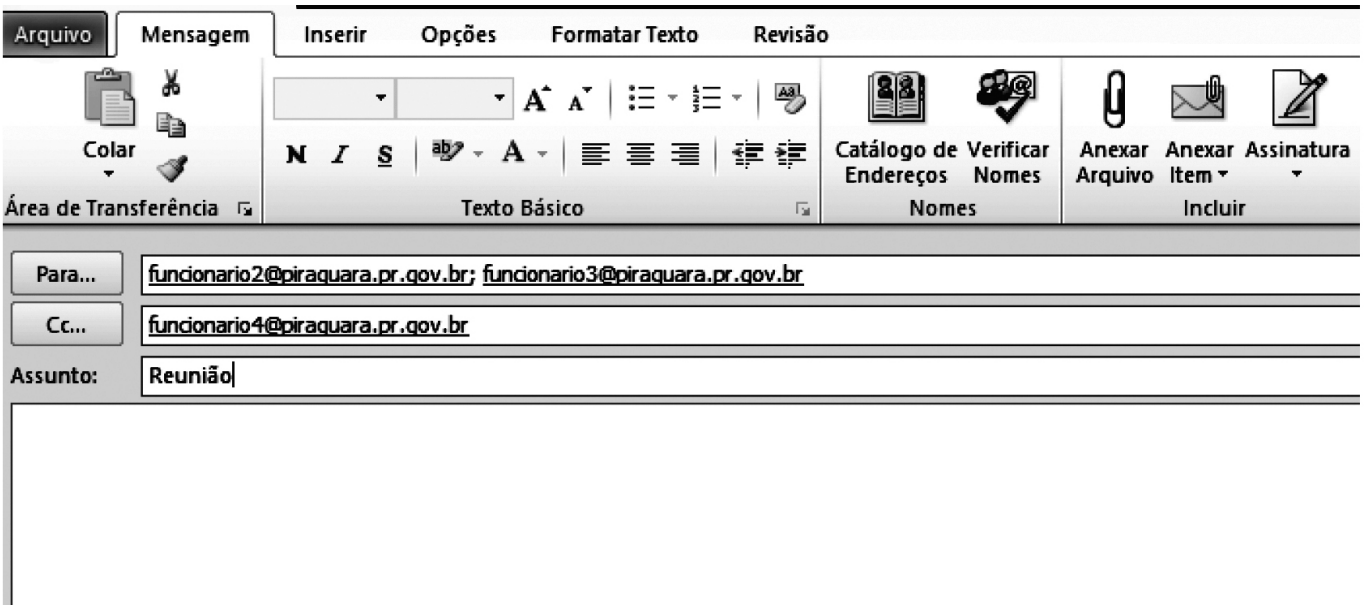

O correio eletrônico é um serviço que permite aos seus usuários trocarem mensagens entre si. Essa comunicação acontece porque cada um dos usuários possui um endereço único, que localiza um espaço conhecido como Caixa Postal. A caixa postal de um usuário apresenta um endereço no formato usuario@dominio. O funcionário1 da Prefeitura Municipal de Piraquara enviou um e-mail, utilizando o Microsoft Outlook 2010 para comunicar sobre a data de uma reunião. Ao analisar a imagem abaixo, é correto afirmar:

A) O destinatário funcionario4@piraquara.pr.gov.br, ao receber o e-mail, respondeu somente ao funcionário1, clicando no botão 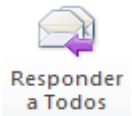

.

B) Os destinatários funcionario2@piraquara.pr.gov.br e funcionario3@piraquara.pr.gov.br não sabem que o destinatário funcionario4@piraquara.pr.gov.br está participando da conversa, pois este é cópia oculta.

C) O destinatário funcionario4@piraquara.pr.gov.br está no campo Cópia Oculta de modo que se ele responder à mensagem utilizando a opção 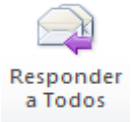

, somente o funcionario1@piraquara.pr.gov.br receberá o e-mail.

D) O remetente funcionario1@piraquara.pr.gov.br poderá anexar arquivos utilizando esta janela do Microsoft Outlook 2010.

E) O remetente funcionario1@piraquara.pr.gov.br só poderá enviar a mensagem aos destinatários caso seus endereços eletrônicos estejam na lista de contatos do Microsoft Outlook 2010.

CONHECIMENTOS ESPECÍFICOS

25 **Durante o período em que um paciente neurológico se encontra hospitalizado, algumas medidas em relação ao ambiente são adotadas. Em relação a esse tema, assinale a alternativa que apresenta afirmação INCORRETA:**

A) É importante a realização de atividades bilaterais para o favorecimento da percepção do corpo, sua simetria e sua relação com o meio ambiente.
B) O paciente no leito deve ser colocado de forma a buscar sua simetria corporal, com um bom alinhamento médio com posição adequada da cabeça, tronco e membros.
C) A cama deve ser posicionada em local onde o paciente seja estimulado a observar e participar do cotidiano.
D) A família pode ser orientada e treinada para adotar procedimentos básicos, como o autocuidado.
E) No estado de inconsciência do paciente, o terapeuta ocupacional não deve adotar procedimentos de estimulação pelo toque, pela fala ou por qualquer outro recurso.

26 **Assinale a alternativa que contém a definição de SAÚDE, segundo a Organização Mundial de Saúde (OMS):**

A) Um estado de completa ausência de doenças e enfermidades.
B) Um estado de completo bem-estar físico, mental e social, e não meramente a ausência de doenças e enfermidades.
C) Um estado de ausência de qualquer tipo de doença e enfermidades que um indivíduo possa apresentar em qualquer período da vida.
D) Um estado físico e de saúde no qual o indivíduo apresenta total qualidade de vida, sem doenças.
E) Ausência de qualquer tipo de doença e enfermidades, sem qualquer alteração em sua qualidade de vida.

27 **Assinale a alternativa que completa corretamente o texto a seguir:**

Um paciente de 75 anos, do sexo masculino, sofreu um Acidente Vascular Cerebral (AVC) e depois de vários dias foi hospitalizado pela família. Diagnosticou-se que o AVC foi isquêmico decorrente de uma obstrução da Artéria Cerebral Média Direita. O paciente pode apresentar a seguinte sequela: _____.

A) Hemiparesia/Hemiplegia contralateral e agnosia visual
B) Hemiparesia/Hemiplegia ipsilateral e agnosia visual
C) Hemiparesia/Hemiplegia ipsilateral sem agnosia visual
D) Hemiparesia/Hemiplegia contralateral sem agnosia visual
E) Hemiparesia/ Hemiplegia bilateral sem agnosia visual

28 **Quando se trabalha com Tecnologia Assistida, é importante o Terapeuta Ocupacional avaliar as necessidades de cada paciente, conhecer e analisar os recursos existentes e determinar quais são os dispositivos que melhor se aplicam para cada necessidade e para as diferentes situações do dia a dia. Em relação à tecnologia assistida, pode-se afirmar:**

I. Em doenças neurodegenerativas, como a ELA (Esclerose Lateral Amiotrófica), o paciente apresenta uma capacidade funcional reduzida gradativamente, e o uso de recursos da tecnologia assistida, como acionadores ou *switchs*, podem auxiliar o paciente no controle de diversos equipamentos com algum ou nenhum esforço.
II. A Tecnologia Assistida (TA) foi definida no Brasil pelo Comitê de Ajudas Técnicas (CAT), como sendo uma área de característica multidisciplinar que compreende recursos, estratégias, metodologias, práticas e serviços, com o objetivo de promover a funcionalidade e participação de pessoas com incapacidades, visando autonomia, qualidade de vida e inclusão social.
III. A ataxia é caracterizada por *deficit* na coordenação motora e do equilíbrio, sendo um distúrbio do movimento muito comum em lesões que atingem o cerebelo. Independente do grau e tamanho da lesão, não é possível que o Terapeuta Ocupacional possa utilizar de recursos da Tecnologia Assistida (TA) em sua reabilitação ou atividades de vida diária, por isso não é necessário realizar nenhuma avaliação desse paciente.
IV. Um recurso da Tecnologia Assistida para limitações de membros inferiores pode ser um uma órtese adaptada para alimentação.

Assinale a alternativa correta:

A) I, II, III e IV estão corretas.
B) Apenas II e III estão corretas.
C) Apenas I, II e IV estão corretas.
D) Apenas I e II estão corretas.
E) Apenas II e IV estão corretas.

29 **Um paciente hospitalizado devido a uma lesão medular foi avaliado por um Terapeuta Ocupacional. Com relação às úlceras de pressão, assinale a alternativa correta:**

A) Em pacientes com lesão medular, a úlcera de pressão é uma complicação rara.
B) O estado nutricional da pele e a extensão da lesão medular podem influenciar a origem da úlcera.
C) Pacientes idosos são considerados como o único fator de risco para ocorrência da úlcera de pressão.
D) A ocorrência da úlcera de pressão não depende em nada com a ação da gravidade.
E) Realizar o aquecimento da pele constitui medida preventiva para a ocorrência da úlcera de pressão.

30 **Em distúrbios relacionados a dependentes químicos, o Terapeuta Ocupacional tem funções importantes dentro da reabilitação do paciente. Nesse aspecto, assinale a alternativa INCORRETA:**

A) O paciente dependente químico apresenta alguns aspectos na avaliação, como intolerância à frustração, falta de continuidade nas ações, inexistência de projetos de vida, ansiedade.
B) A recaída é considerada uma situação própria do tratamento, devendo o Terapeuta Ocupacional discutir com o paciente a superação da ocorrência de forma reflexiva, crítica e propositiva.
C) A Terapia Ocupacional cria possibilidades de vivências internas refletidas no cotidiano externo, sem o vínculo com a droga, desconstruindo o modelo anterior e recriando tarefas e projetos.
D) Na avaliação inicial do paciente, inclui-se a história de vida, dinâmica familiar, alterações clínicas, vínculo com a droga (tipo, frequência e intensidade do uso).
E) Outros problemas associados (depressão, psicose, etc.) não é incluída no programa de tratamento, por ser uma questão separada, não influenciando em nada a reabilitação do paciente.

31 **Um dos objetivos do Terapeuta Ocupacional com pacientes geriátricos é a estimulação das Atividades de Vida Diária (AVD's). Assinale as afirmativas a seguir e marque (V) para as verdadeiras e (F) para as falsas:**

( ) Não se deve considerar os interesses e as opções do indivíduo quanto às suas necessidades cotidianas.
( ) Se houver necessidade, realizar adaptações que auxiliem na aquisição de independência.
( ) Não existe a possibilidade de realizar interferência ou apoio do Terapeuta Ocupacional após o início do treinamento das Atividades da Vida Diária.
( ) É necessária uma explicação prévia dos procedimentos utilizados na atividade.
( ) Deve-se utilizar de uma sequência gradual da atividade, de acordo com sua capacidade e o objetivo do treinamento ao indivíduo.

Assinale a alternativa que apresenta, de cima para baixo, a sequência correta:

A) F – V – F – V – F
B) F – V – V – F – V
C) V – V – F – V – F
D) F – F – F – V – V
E) F – V – F – V – V

32 **Um paciente com esquizofrenia apresenta alguns sintomas como alucinações e delírios, distúrbios afetivos, ambivalência, algumas características autistas e alterações do pensamento. O Terapeuta Ocupacional pode usar algumas atividades que promovam a organização do pensamento ou um objetivo para a conclusão da atividade. Assim, assinale a alternativa INCORRETA:**

A) O trabalho com pinturas, quebra-cabeça, ou construção de mosaicos pode auxiliar na organização do pensamento.
B) A função do terapeuta não é somente dar a atividade, ou seja, fazer uma tapeçaria ou um desenho. O terapeuta ocupacional deve propiciar ao indivíduo a constatação concreta de que ele tem capacidade de executá-la.
C) A atividade que o terapeuta ocupacional propõe deve ser encarada somente como uma atividade recreativa.
D) O trabalho do Terapeuta Ocupacional é indicado para os indivíduos com esquizofrenia que estão em estado de desorganização, isolados e com a vontade comprometida.
E) O tratamento psicossocial é imprescindível para voltar a organizar a vida do paciente, e o terapeuta ocupacional pode auxiliar nesse processo.

33 **Todos os anos, existe grande número de indivíduos que sofrem queimaduras graves, sendo um grande problema de saúde pública no Brasil. Estima-se que existam 1.000.000/ano de acidentes com queimaduras (Sociedade Brasileira de Queimaduras). O Terapeuta ocupacional tem um papel fundamental na reabilitação desses pacientes. Assinale (V) para afirmação verdadeira e (F) para a falsa:**

( ) É de fundamental importância que o tratamento de um paciente com queimaduras seja protocolado e sistematizado, e a participação ativa do paciente é essencial para um bom prognóstico de reabilitação.
( ) No início do tratamento, o terapeuta ocupacional, junto com uma equipe multidisciplinar, deve avaliar globalmente o paciente, traçando seu perfil, diagnóstico e tratamento mais adequado.
( ) O Terapeuta Ocupacional tem um papel fundamental na reabilitação de um paciente que sofreu queimaduras, atuando basicamente na prevenção de deformidades, manutenção de mobilidade articular, confecção de órteses e restituição da função de membros afetados.
( ) O posicionamento adequado do paciente não ajuda a impedir nenhuma deformidade que possa existir devido à queimadura.

Assinale a alternativa que apresenta, de cima para baixo, a sequência correta:

A) F – V – V – F
B) V – V – V – F
C) F – F – V – F
D) V – F – V – V
E) V – F – V – F

34 **As primeiras 72 horas de internação hospitalar são vitais para o paciente com queimaduras, principalmente quando tem uma área corporal extensamente afetada. Após os procedimentos de urgência e os cuidados básicos de enfermagem, e tão logo que o quadro se estabilize, o terapeuta ocupacional pode iniciar sua atuação. Com relação a esse tema, assinale a alternativa INCORRETA:**

A) Após a avaliação inicial do paciente, o Terapeuta Ocupacional elabora seu programa de tratamento somente para as queimaduras do tipo térmicas.

B) O paciente que sofreu uma queimadura grave entra em estado de choque e pode apresentar uma série de problemas emocionais devido à dor e também por não saber o que pode estar acontecendo, desencadeando medo, ansiedade, estresse e depressão.

C) A dor e o medo podem ser as maiores responsáveis pela não cooperação do paciente, em primeiro momento, ao tratamento.

D) Para dar início ao tratamento, deve-se levar em consideração a localização e profundidade da lesão, a extensão da lesão, a presença de edemas e o tipo de queimadura (térmica, elétrica ou química).

E) As queimaduras elétricas apresentam características especiais e grandes complicações, pois a passagem da corrente sob a pele pode danificar outras estruturas (músculos, nervos e vasos), podendo ser difícil prever a extensão dos danos e o prognóstico.

35 **Foi encaminhado para uma Unidade de Terapia Intensiva, um paciente de 30 anos, com lesão medular de nível C5, devido a um acidente de mergulho em piscina. O paciente se encontra em fase aguda, também chamada de choque medular, e tendo como principal característica a paralisia flácida. Sobre o procedimento inicial de intervenção do Terapeuta Ocupacional, assinale a alternativa correta:**

A) O Terapeuta Ocupacional deve colocar o paciente na posição sentada o mais inicialmente possível.

B) O Terapeuta Ocupacional não deve iniciar nenhum tipo de intervenção nessa fase.

C) O posicionamento adequado principalmente de membros superiores deve ser iniciado nesse momento, pois a paralisia flácida pode durar um tempo imprevisível.

D) O posicionamento correto dos membros superiores deve ser realizado pelo Terapeuta Ocupacional, mantendo os cotovelos em flexão e não preservando os arcos das mãos.

E) Nesse momento, o Terapeuta Ocupacional deve posicionar a coluna cervical em flexão e manter o paciente na posição sentada.

36 **Observa-se uma relação direta entre o processo de envelhecimento, a doença de Alzheimer e o desempenho ocupacional. A doença de Alzheimer é uma patologia neurodegenerativa, progressiva, que compromete a integração cognitiva e os componentes cognitivos de desempenho, levando ao *deficit* do desempenho ocupacional nos contextos em que o indivíduo está inserido, gerando diminuição deste desempenho. Diante disso, o papel do Terapeuta Ocupacional tem um significado importante, atuando em todas as fases da doença. Assinale a alternativa INCORRETA quanto às intervenções cognitivas que o Terapeuta Ocupacional atua em pacientes com doença de Alzheimer:**

A) O terapeuta ocupacional tem como objetivo a prevenção do agravamento progressivo dos principais sintomas cognitivos, visando à melhora da qualidade de vida do paciente com Alzheimer, e não precisa da ajuda de outros profissionais da área da saúde, nem da família do paciente.

B) As intervenções cognitivas no estágio inicial da doença têm como objetivo organizar as atividades de vida diária do paciente com Alzheimer, promovendo uma melhor qualidade de vida do mesmo.

C) A base das intervenções cognitivas que o Terapeuta Ocupacional utiliza no tratamento de um paciente com Alzheimer é a capacidade que o cérebro tem em se adaptar, conhecida como plasticidade cerebral.

D) Considerando que a doença de Alzheimer é progressiva, a intervenção cognitiva não deterá o avanço da doença, mas irá fazer com que o paciente mantenha seu nível mais elevado de habilidades e funcionamento por um maior período possível.

E) A participação do Terapeuta ocupacional no tratamento do paciente com doença de Alzheimer é importante na manutenção da integração cognitiva e dos componentes cognitivos do paciente, pois a intervenção direta nesses componentes de desempenho favorece o desempenho ocupacional competente e, assim, uma independência maior do paciente.

37 **Com base em estudos e pesquisas do IBGE, está ocorrendo um aumento na expectativa de vida da população. Com isso, estão sendo criadas novas alternativas para melhorar a qualidade de vida e a manutenção da saúde no processo de envelhecimento. Com relação a esse tema, analise as proposições abaixo e, em seguida, assinale a alternativa correta:**

I. O trabalho da Terapia Ocupacional na Gerontologia tem como principal objetivo manter o idoso mais ativo e mais independente o maior tempo possível, mantendo um melhor desempenho ocupacional e prevenindo possíveis perdas funcionais que podem ocorrer no processo de envelhecimento.

II. Durante o processo de envelhecimento, ocorrem várias alterações, numa combinação de fatores orgânicos, psicológicos e sociais, acarretando mudanças no desempenho ocupacional dos indivíduos em processo de envelhecimento.

III. Uma das alterações que ocorrem durante o processo de envelhecimento é a memória, e que a partir da 4.ª década de vida começa a apresentar mudanças, principalmente no que diz respeito à atenção e à diminuição da velocidade de processamento, e o Terapeuta Ocupacional não pode atuar com medidas preventivas nesse caso, somente quando a patologia já está instalada.

IV. No processo de envelhecimento, o Terapeuta Ocupacional utiliza vários recursos terapêuticos, sendo um deles a atividade, proporcionando ao indivíduo um melhor desempenho funcional, mental e social.

A) Apenas I, II e III estão corretas.
B) Apenas I, II e IV estão corretas.
C) Apenas I e III estão corretas.
D) Apenas II e IV estão corretas.
E) Apenas I e IV estão corretas.

38 **O processo de envelhecimento aumenta a suscetibilidade a enfermidades crônicas e incapacitantes. Dentro desses males, a doença de Parkinson está associada a incapacidades funcionais, sendo que no Brasil essa doença configura-se com uma das principais causas de incapacidade física em pessoas acima de 60 anos de idade. Sobre a Doença de Parkinson e a atuação do Terapeuta Ocupacional, analise as proposições abaixo e, a seguir, assinale a alternativa correta.**

I. É uma doença degenerativa do sistema nervoso periférico que acomete principalmente o sistema motor devido a uma perda progressiva dos neurônios, sendo sua causa ainda desconhecida.

II. Um dos principais objetivos do Terapeuta Ocupacional com o paciente com Doença de Parkinson é reduzir ou prevenir perdas funcionais, minimizando as atividades dependentes, e melhorando sua qualidade de vida.

III. O Terapeuta Ocupacional proporciona o paciente com Doença de Parkinson um envolvimento e realização de atividades significativas do seu cotidiano, contribuído para a promoção da sensação de autocontrole e satisfação, intervindo dessa forma para a redução de alguns efeitos de doenças associadas, como a demência e a depressão.

IV. A participação da família durante todo o processo é de fundamental importância no tratamento de pessoas com Doença de Parkinson, sempre informando o Terapeuta Ocupacional sobre as dificuldades enfrentadas pelo paciente nas Atividades de Vida Diária, e o tratamento não é elaborado conforme as necessidades do paciente.

A) Apenas II, III e IV são corretas.
B) Apenas I e II são corretas.
C) Apenas II e III são corretas.
D) I, II, III e IV são corretas.
E) Apenas III e IV são corretas.

39 **O Envelhecimento é um processo dinâmico e progressivo onde ocorrem modificações morfológicas, funcionais, bioquímicas e psicológicas que determinam a progressiva perda das capacidades de adaptação do indivíduo ao meio em que vive, ocasionando maior vulnerabilidade e maior incidência de processos patológicos. Em relação a esses aspectos, assinale a alternativa INCORRETA:**

A) Os problemas de osteoporose não estão ligados ao risco de fraturas e também não estão ligadas às patologias de desgaste das cartilagens das articulações.
B) As articulações se tornam mais enrijecidas, reduzindo a amplitude de movimento e produzindo alterações no equilíbrio e na marcha.
C) O enfraquecimento do tônus muscular e da constituição óssea leva a mudanças na postura do tronco e das pernas, acentuando ainda mais as curvaturas da coluna torácica e lombar.
D) Existe diminuição da força muscular e da contração muscular, com atrofia maior das fibras musculares do tipo II.
E) As ocorrências mais comuns de fraturas na terceira idade são aquelas ligadas ao desequilíbrio e às quedas, provocando fraturas no colo do fêmur, quadril ou vértebras lombares, geralmente levando o indivíduo a ficar imobilizado por muito tempo.

40 **A Artrite Reumatoide (AR) é uma doença complexa que gera inflamação articular e dano estrutural, acarretando a deficiência física e no trabalho com altos custos socioeconômicos. Essa patologia leva a uma perda grande da qualidade de vida do indivíduo, principalmente quanto atinge a população idosa. Sobre essa patologia e suas perdas funcionais, analise as afirmações abaixo e, a seguir, assinale a alternativa correta.**

I. A AR é uma doença sistêmica autoimune, com predomínio no sexo feminino.
II. Sua principal característica é uma sinovite aguda, que atinge as articulações assimetricamente, e depois que os sintomas começam, não existe período de remissão.
III. Tem etiologia desconhecida, e em seu acometimento mais grave não existe a perda funcional da articulação afetada.
IV. Frequentemente, as articulações das mãos e dos pés são as mais afetadas, em período inicial da doença, mas podendo aparecer em qualquer articulação.

A) Apenas I e II são verdadeiras.
B) Apenas I, II e III são verdadeiras.
C) Apenas I e IV são verdadeiras.
D) I,II, III e IV são verdadeiras.
E) Apenas I e III são verdadeiras.